チャレンジもんだい ②

1

下の図形の中には、しんごくんのかたちが 7 こあります。
どこにあるか、ぜんぶみつけられるかな?
(大きさがちがうものも、かさなっているものも数えます。)

ダウンロード

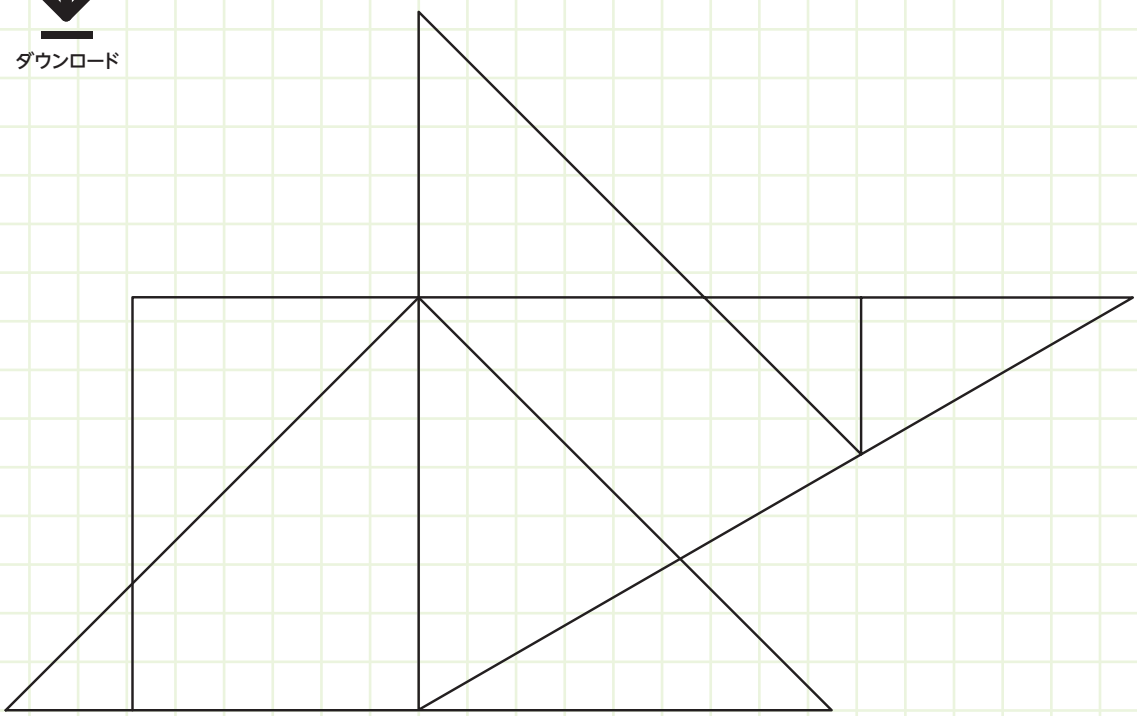

しんごくんだよ！

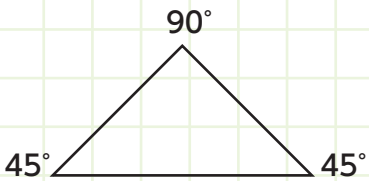

しこうさくごページ・書(か)いて考(かんが)えてみよう！

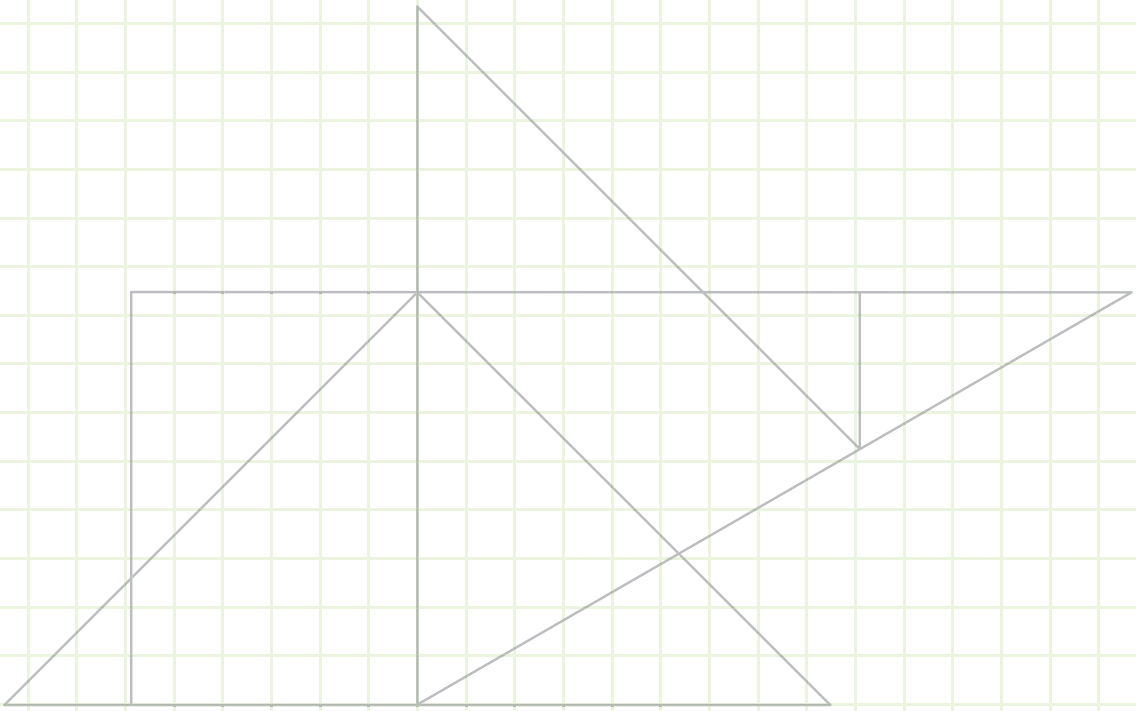

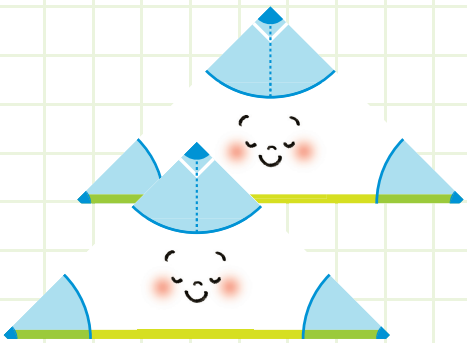

7こ、
みつかったかな？

▶答(こた)えは 78 ページだよ！